uitwerkbijlage

Naam kandidaat _____ Kandidaatnummer _____

6

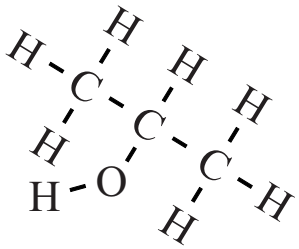

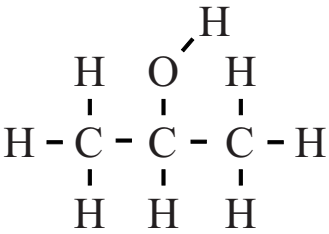

17

O
H2C - O - C - C15H31
O
H33C17 - C - O - C - H
O
H2C - O - C - C17H29
+
+
triglyceridemolecuul
palmitinezuur

30

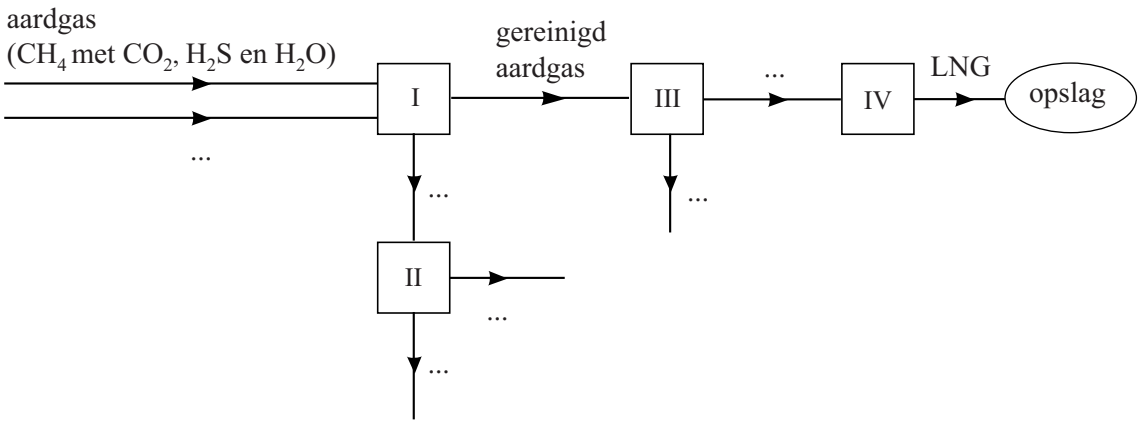

33 temperatuurgrenzen waarbinnen in ruimte IV vloeibaar aardgas wordt verkregen:

……

waarom water in ruimte IV tot problemen leidt:

……

voorbeeld van een probleem:

……

VERGEET NIET DEZE UITWERKBIJLAGE IN TE LEVEREN